MAMA-PRINT.ru
Все права защищены.
Материал НЕ предназначен для перепродажи
или иного коммерческого использования
Copyright © 2019 by Elvira Sutiagina.
Все материалы на сайте mama-print.ru
All rights reserved
info@mama-print.ru

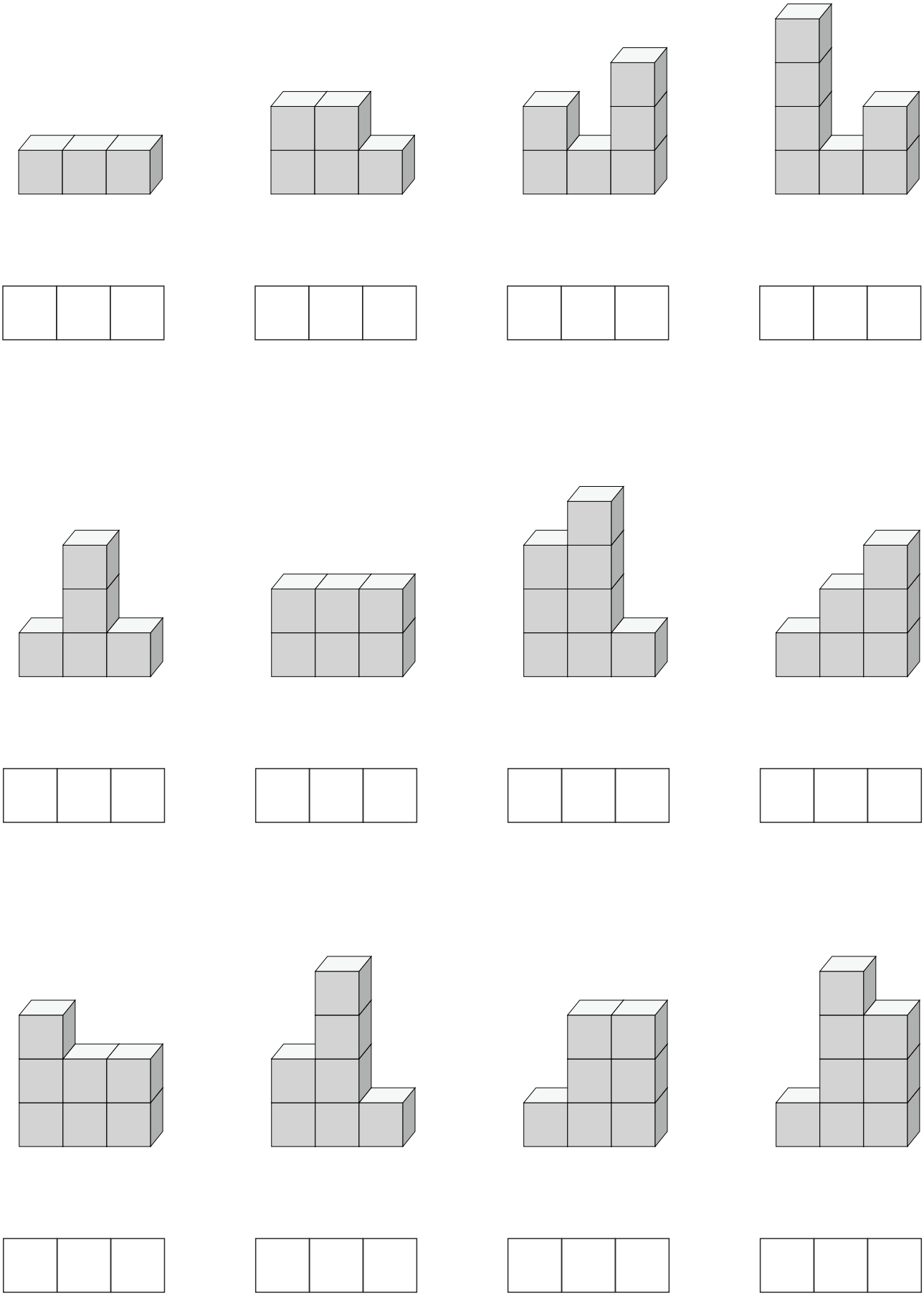

Сделай строительный план здания из кубиков.
Запиши в каждой клеточке, сколько кубиков должно быть над этой клеткой.
Проверь себя, построив башню по своему плану.

Первая неделя
Первый день

Сколько кубиков?
Полный комплект (перейдите по ссылке)
https://mama-print.ru/catalog/skolko-kubikov

All rights reserved
info@mama-print.ru
Copyright © 2019 by Elvira Sutiagina.
Все материалы на сайте mama-print.ru
Все права защищены.
Материал НЕ предназначен для перепродажи
или иного коммерческого использования
MAMA-PRINT.ru

Угадай, какие числа закрыли животные. Впиши разгаданные числа внизу страницы.
Реши примеры, вставляя числа вместо животных.

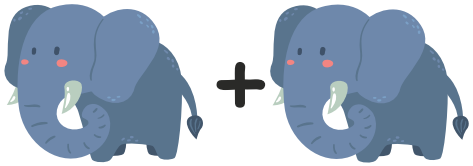
= 8

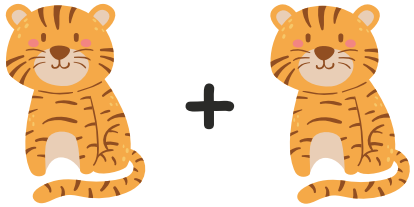
= 2

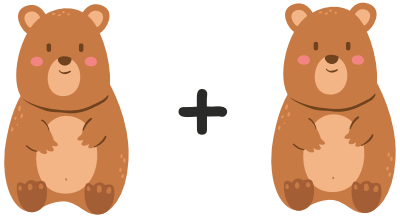
= 6

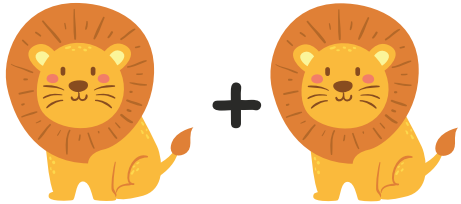
= 10

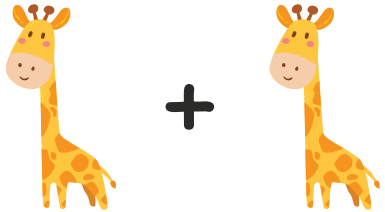
= 4

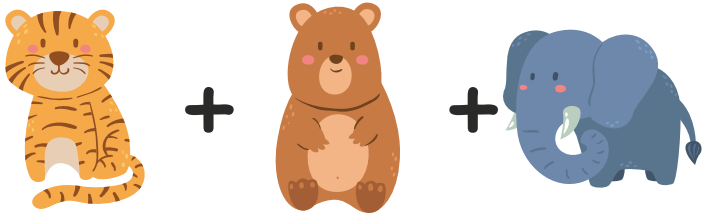
= _____

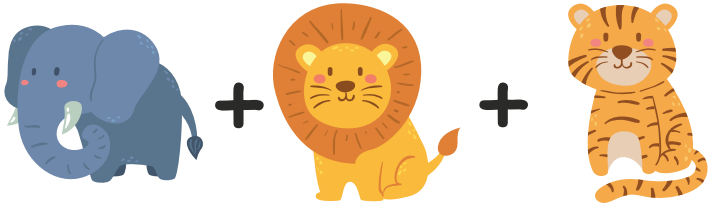
= _____

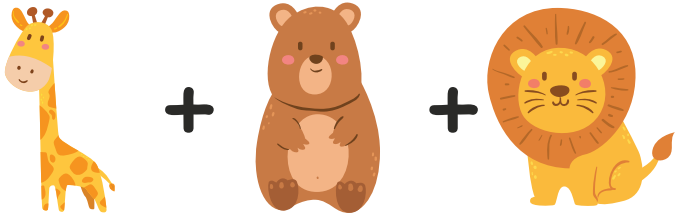
= _____

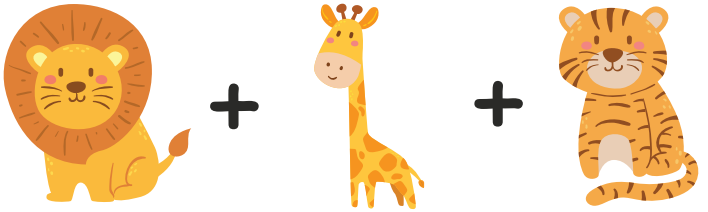
= _____

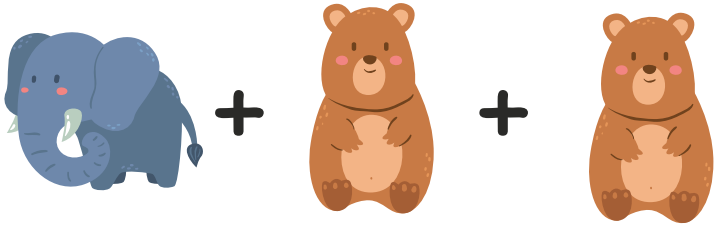
= _____

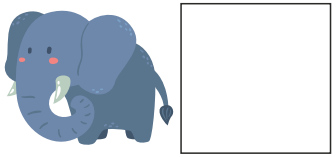
☐

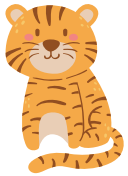
☐

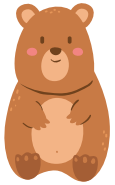
☐

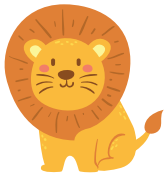
☐

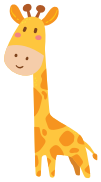
☐

MAMA-PRINT.ru
Все права защищены.
Материал НЕ предназначен для перепродажи
или иного коммерческого использования
Copyright © 2019 by Elvira Sutiagina.
Все материалы на сайте mama-print.ru
All rights reserved
info@mama-print.ru

Предложите ребенку найти и обвести только рыбок

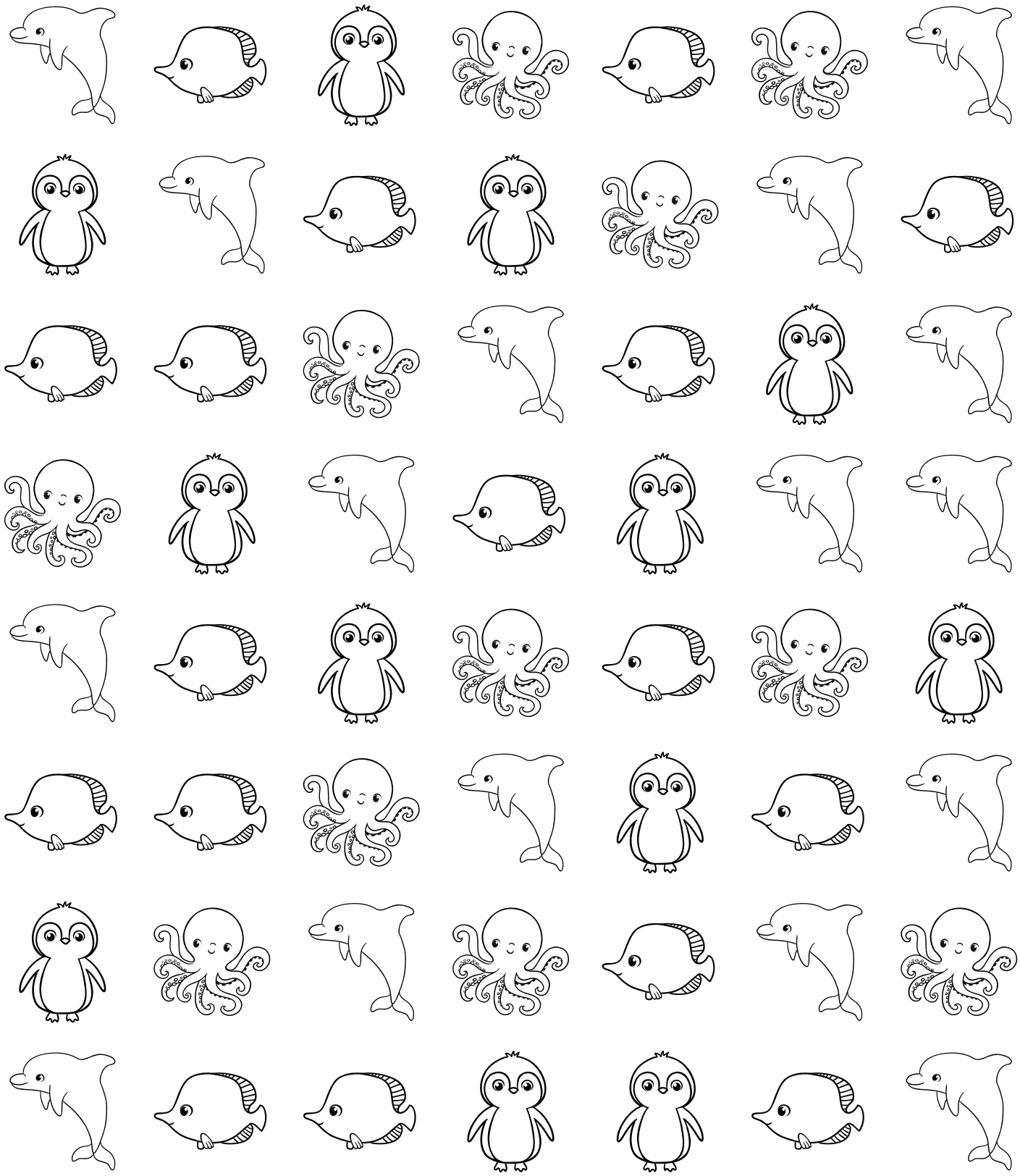

Корректурные пробы
Полный комплект (перейдите по ссылке)
https://mama-print.ru/catalog/korrekturnye-proby

MAMA-PRINT.ru
Все права защищены.
Материал НЕ предназначен для перепродажи
или иного коммерческого использования
Copyright © 2019 by Elvira Sutiagina.
Все материалы на сайте mama-print.ru
All rights reserved
info@mama-print.ru

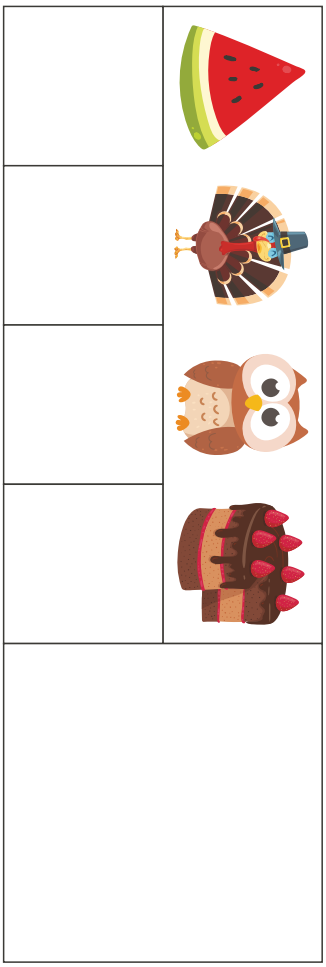

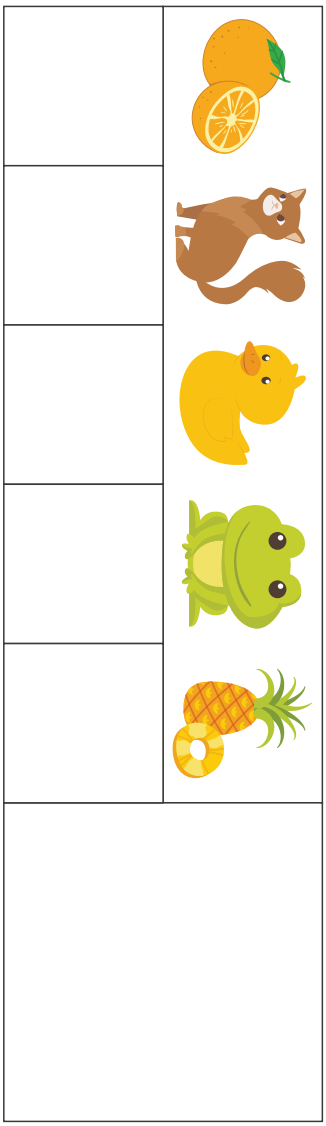

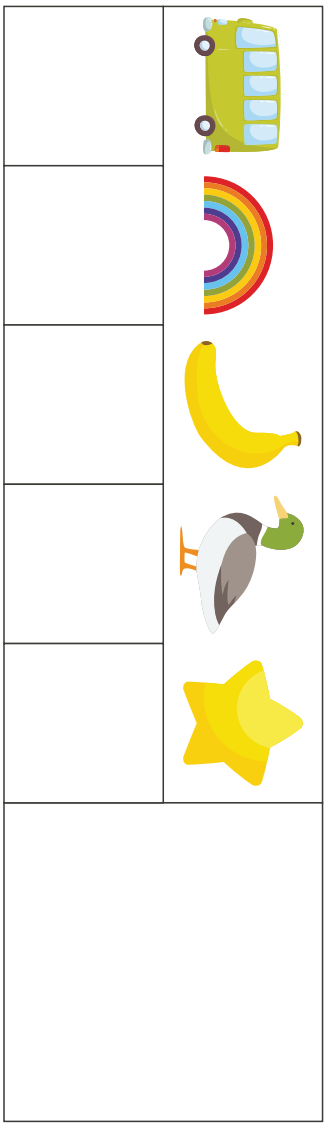

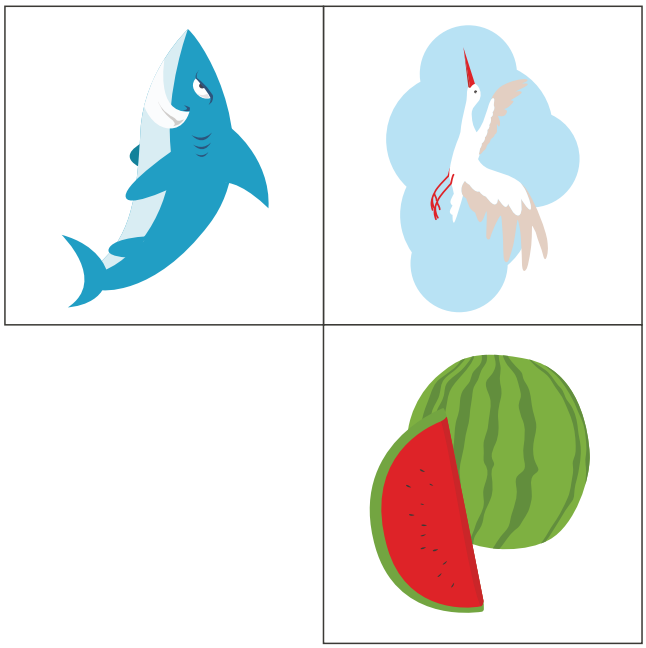

Собери слово по первым буквам «шифра». Наклей под каждой картинкой букву, с которой начинается изображённый предмет. У тебя получится слово. Прочитай его и приклей правильную картинку в большой квадрат.

А	А	А	С	Б
И	А	У	Т	З
У	К	Р	Л	

Слово по первой букве
Полный комплект (перейдите по ссылке)
https://mama-print.ru/catalog/slovo-po-pervoy-bukve

Первая неделя
Первый день

Copyright © 2019 by Elvira Sutiagina. All rights reserved
Все материалы на сайте mama-print.ru info@mama-print.ru

Все права защищены.
Материал НЕ предназначен для перепродажи
или иного коммерческого использования

MAMA-PRINT.ru

Измеряем высоту в сантиметрах с помощью линейки

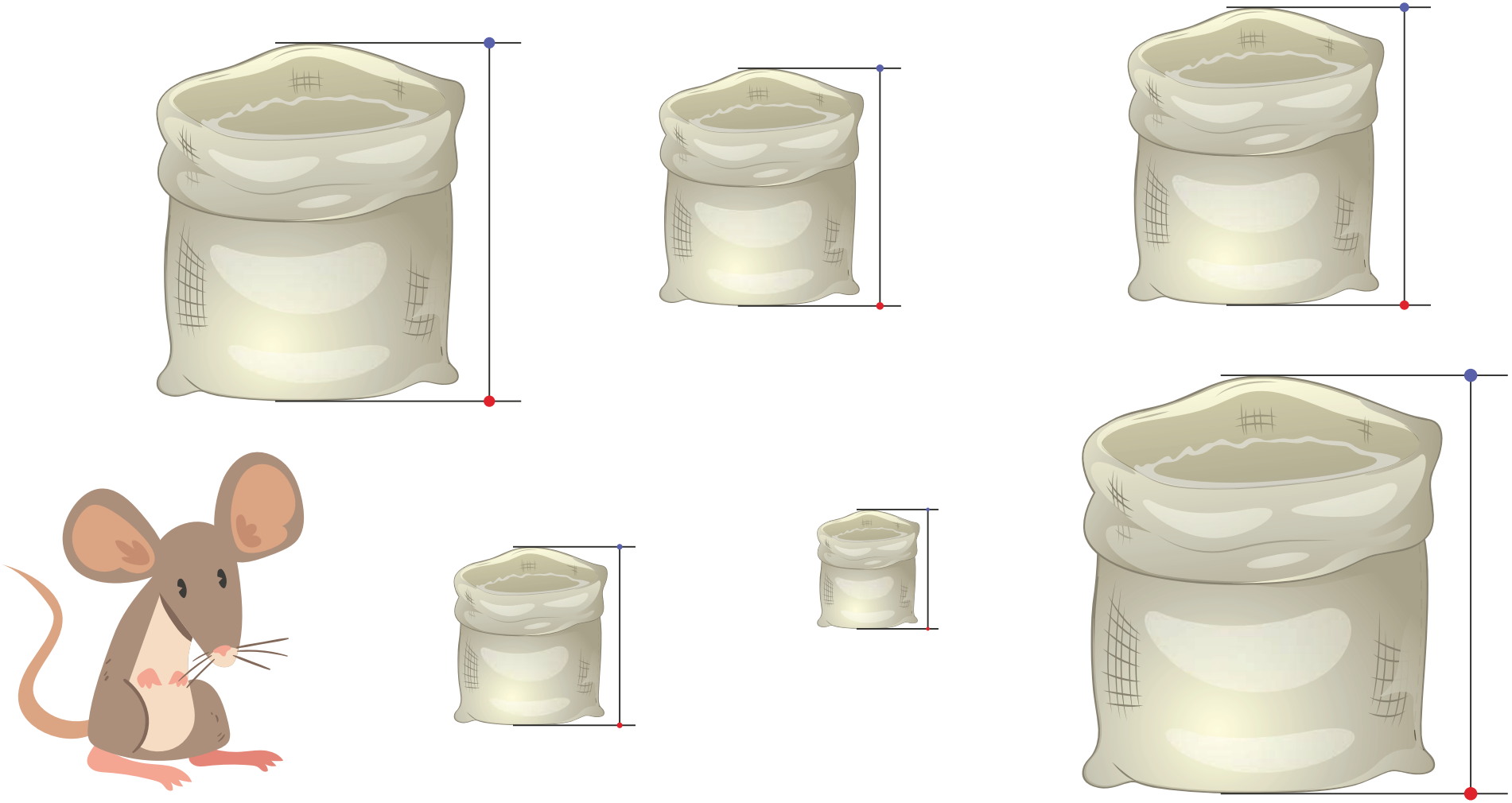

Мы оказались в подвале у мышки. Она хранит в нем мешки, одни из которых с картофелем, а другие пусты. Определи, в каких мешках есть овощ, если мышка использует для хранения мешки выше 3 см.

Для этого измерь высоту каждого мешка:

положи линейку слева от линии со стрелками так, чтобы красный кружок совпадал с делением 0, деление возле синего кружка будет указывать на высоту мешка.

Запиши результат справа от линии со стрелками. В нужных мешках нарисуй сверху картофелины

MAMA-PRINT.ru
Все права защищены.
Материал НЕ предназначен для перепродажи
или иного коммерческого использования
Copyright © 2019 by Elvira Sutiagina.
Все материалы на сайте mama-print.ru
All rights reserved
info@mama-print.ru

От 1 до 10: Решаем простые примеры на сложение.

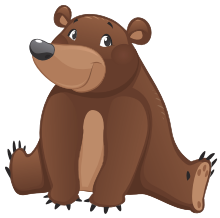

Сложи числа в каждом примере. Запиши ответ.
Затем сложи фигуры и нарисуй ответ. См. пример.

Пример

2 + 2 = 4

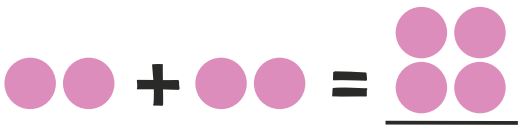

4 + 2 = ____

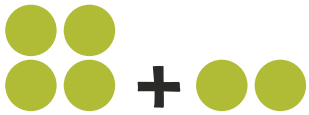

3 + 3 = ____

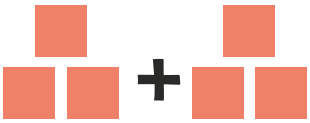

4 + 4 = ____

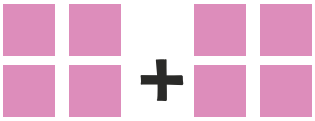

1 + 6 = ____

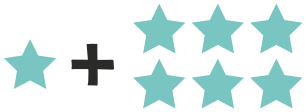

6 + 3 = ____

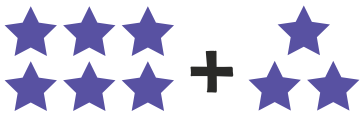

Упражняемся в простом сложенииМама-Эксперт
Полный комплект (перейдите по ссылке)
https://mama-print.ru/catalog/slozhenie

MAMA-PRINT.ru
Все права защищены.
Материал НЕ предназначен для перепродажи
или иного коммерческого использования
Copyright © 2019 by Elvira Sutiagina.
Все материалы на сайте mama-print.ru
All rights reserved
info@mama-print.ru

Помоги обезьянке найти бананы

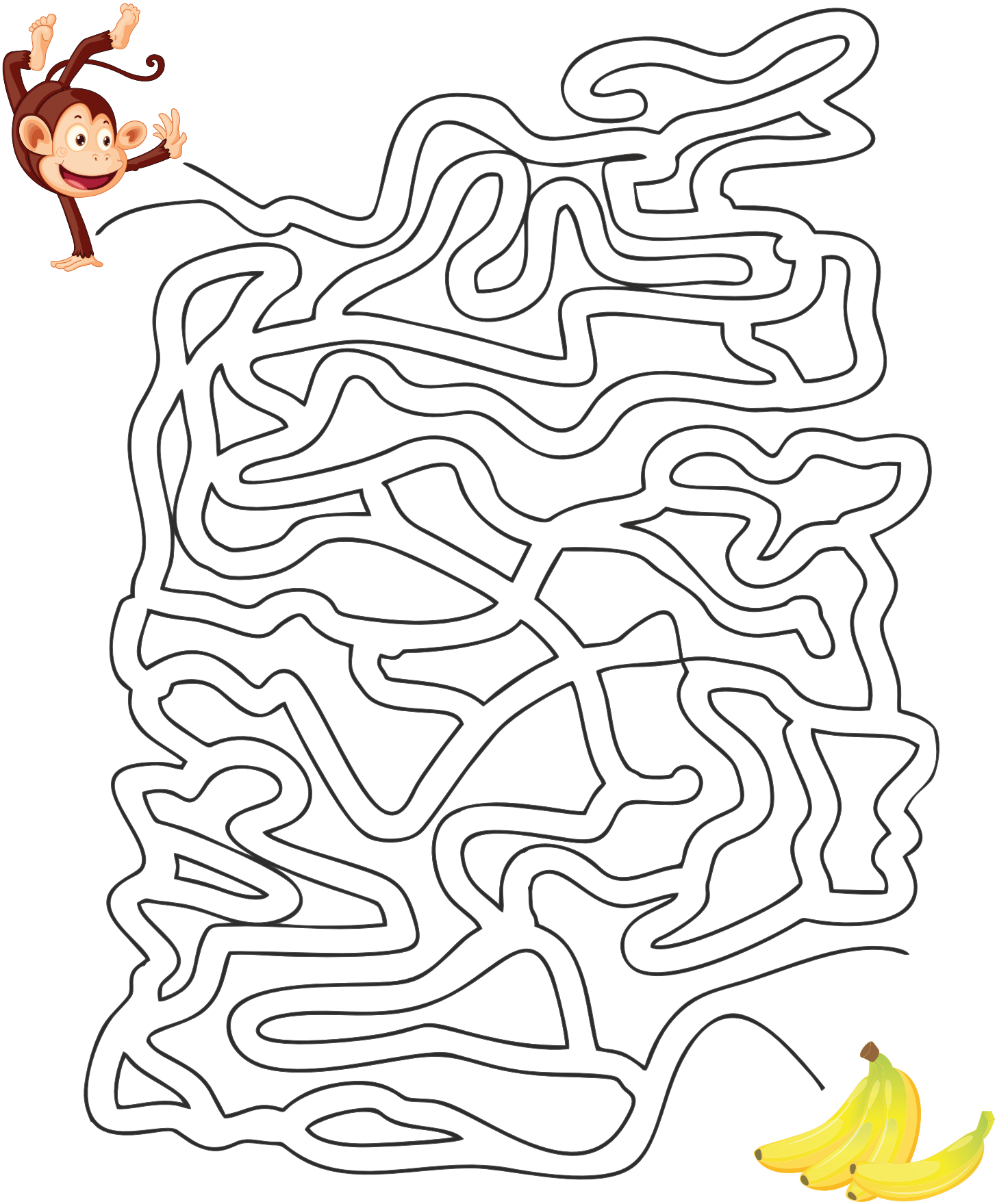

30 лабиринтов средней сложности
Полный комплект (перейдите по ссылке)
https://mama-print.ru/catalog/30-labirintov

MAMA-PRINT.ru
Все права защищены.
Материал НЕ предназначен для перепродажи
или иного коммерческого использования
Copyright © 2019 by Elvira Sutiagina.
Все материалы на сайте mama-print.ru
All rights reserved
info@mama-print.ru

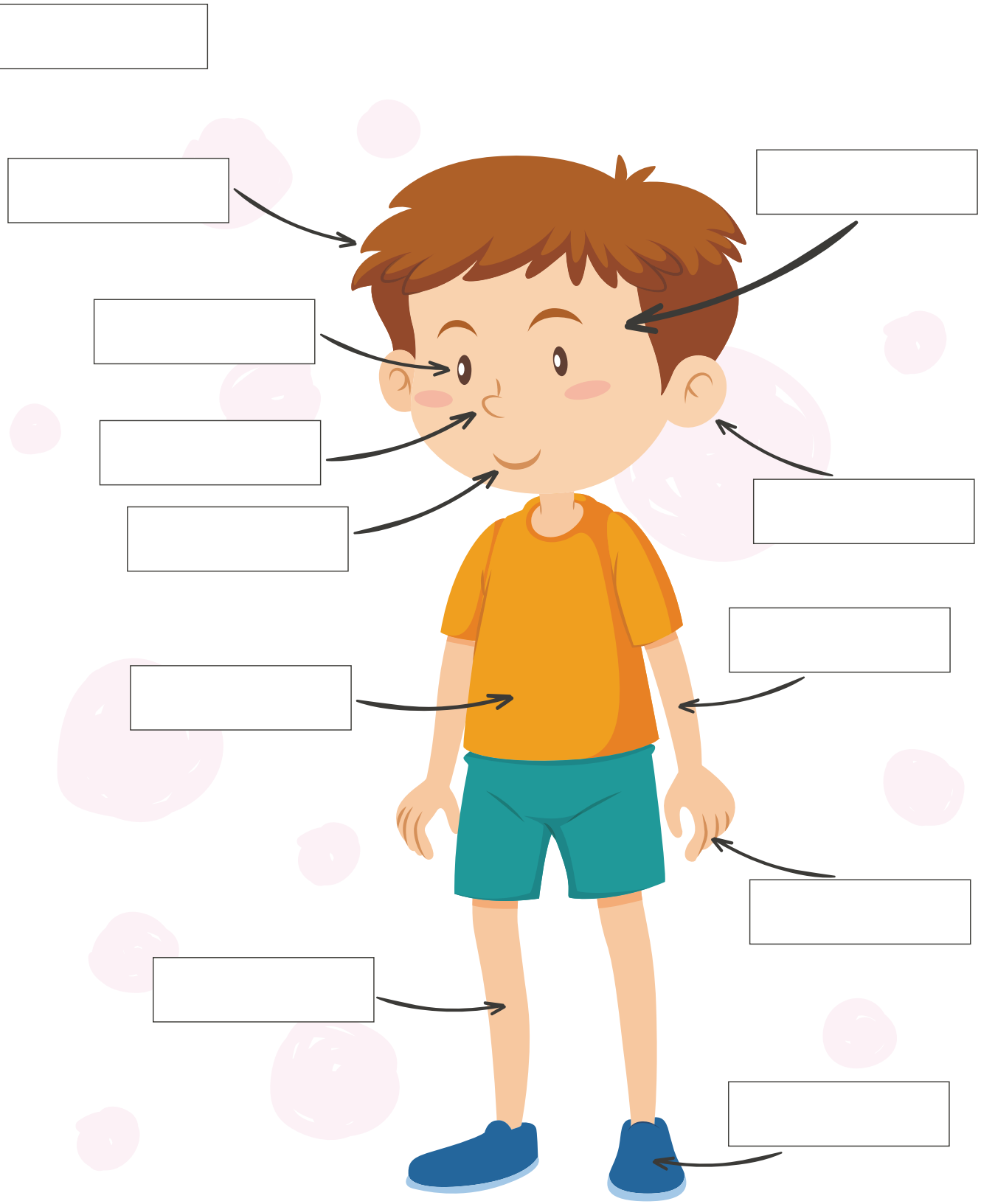

РУКА	НОГА	ЖИВОТ	ГЛАЗ
СТУПНЯ	ГОЛОВА	УХО	ПАЛЬЦЫ
РОТ	НОС	ВОЛОСЫ	ЧЕЛОВЕК

Первая неделя
Второй день

Прочитай и приклей отметку
Полный комплект (перейдите по ссылке)
https://mama-print.ru/catalog/prikley-yarlyk

MAMA-PRINT.ru
Все права защищены.
Материал НЕ предназначен для перепродажи
или иного коммерческого использования
Copyright © 2019 by Elvira Sutiagina.
Все материалы на сайте mama-print.ru
All rights reserved
info@mama-print.ru

1 УРОВЕНЬ
ДЛЯ ДЕТЕЙ 4-7 ЛЕТ

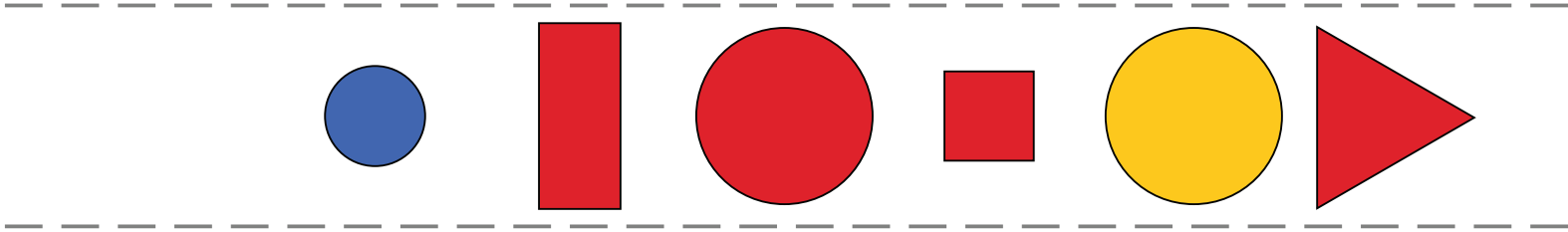

УРОК 1.1 КРАСНЫЕ. КРУГИ

Красные

Круги

Приклейте фигуры в соответствующей области

Первая неделя
Третий день

Классификации с пересечением
Полный комплект (перейдите по ссылке)
https://mama-print.ru/catalog/klassifikatsii-s-peresecheniem2

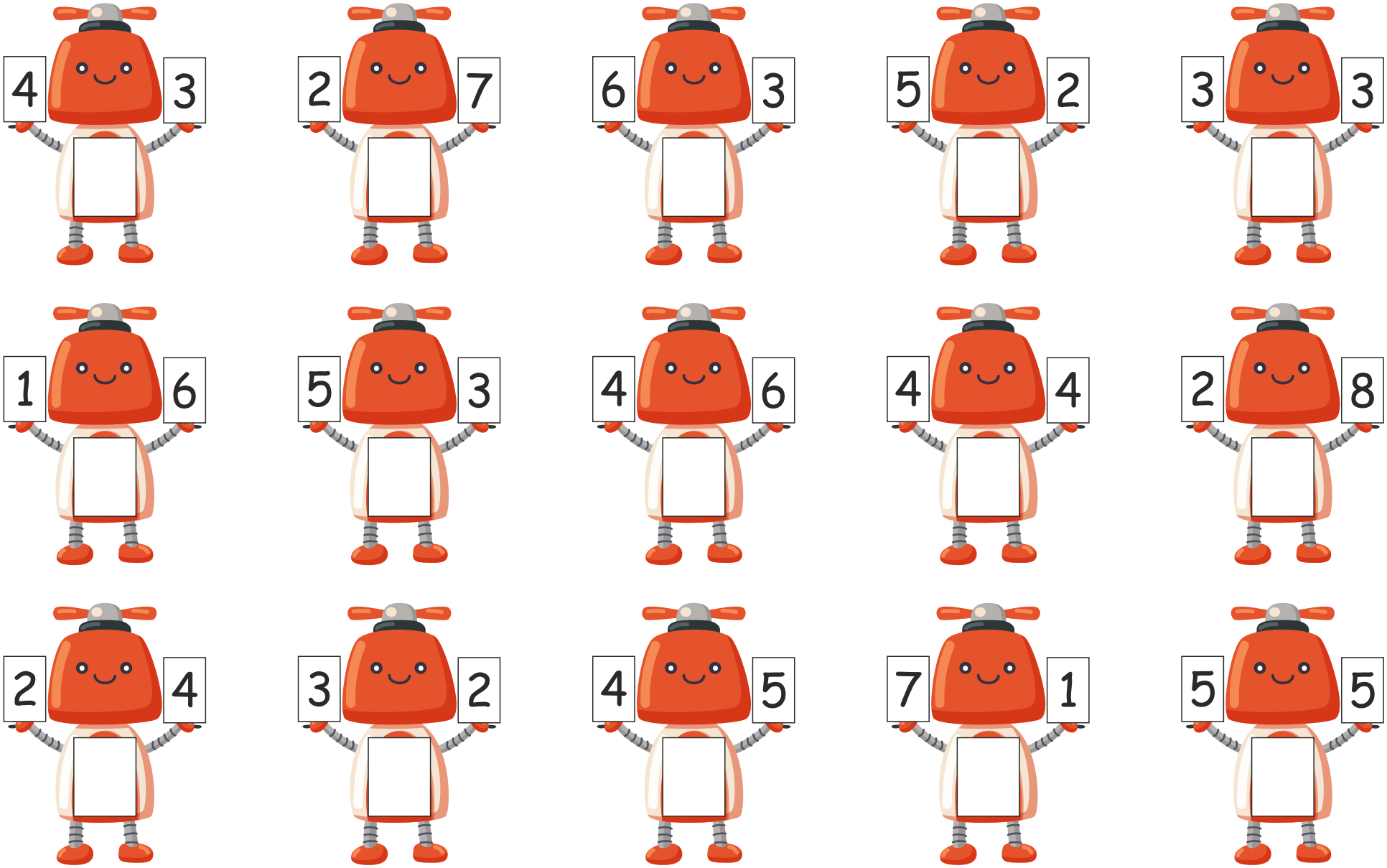

Поставь секундомер и сложи числа, которые робот держит в руках.
Запиши ответ у него на животе.

Запиши свой результат: _____мин. _____сек.

All rights reserved
info@mama-print.ru
Copyright © 2019 by Elvira Sutiagina.
Все материалы на сайте mama-print.ru
Все права защищены.
Материал НЕ предназначен для перепродажи
или иного коммерческого использования
MAMA-PRINT.ru

MAMA-PRINT.ru
Все права защищены.
Материал НЕ предназначен для перепродажи
или иного коммерческого использования
Copyright © 2019 by Elvira Sutiagina.
Все материалы на сайте mama-print.ru
All rights reserved
info@mama-print.ru

Найди два одинаковых

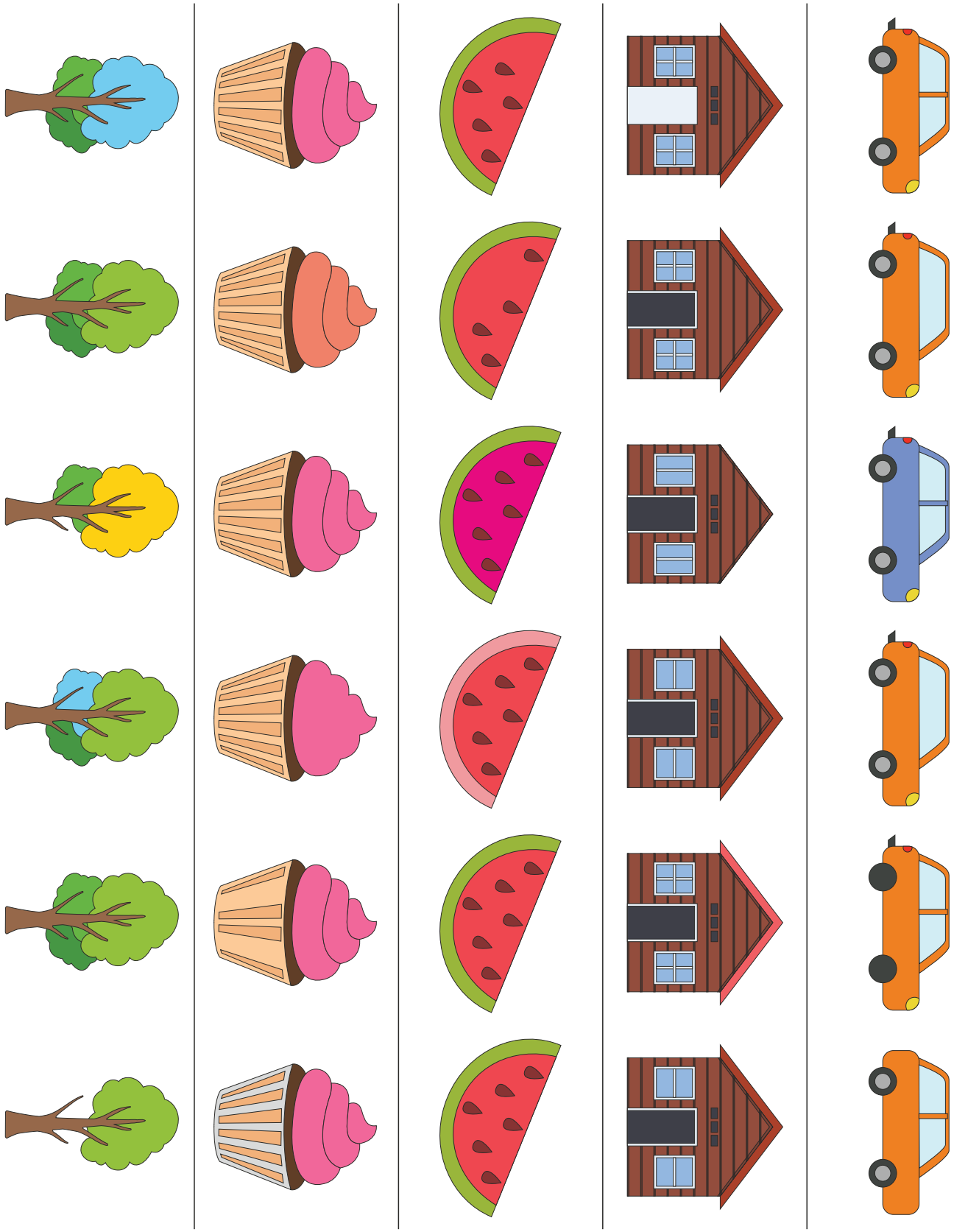

Первая неделя
Третий день

Найди два одинаковых
Полный комплект (перейдите по ссылке)
https://mama-print.ru/catalog/naydi-dva-odinakovykh

MAMA-PRINT.ru
Все права защищены.
Материал НЕ предназначен для перепродажи
или иного коммерческого использования
Copyright © 2019 by Elvira Sutiagina.
Все материалы на сайте mama-print.ru
All rights reserved
info@mama-print.ru

Нехороший Ошибкус поссорил гласные и согласные.
И все слова разъехались по разным домам.

Помири буквы. Напиши нужные буквы слева и справа от заполненных клеточек.
У тебя должны получиться две одинаковых таблицы.
Прочитай полученные слова. Расскажи, что они обозначают?

К	Н		Г	
Б		Т		Т
К		С	Т	
Д		Б	Р	
	К		Л	

		И		А
	А		У	
	И			Ь
	О			О
А		У		А

К		Б		Н
С	Д		Б	
Д		С	К	
	Б		В	
Р		Б		К

	А		А	
		О		А
	О			А
О		У		Ь
	Ы		А	

Р		Ч		Й
К		Ф		Р
	Б	Р		Ч
Л		П	Ш	
П		К		Т

	У		Е	
	Е		И	
О			У	
	А			А
	А		Е	

Собери слово из гласных и согласных
Полный комплект (перейдите по ссылке)
https://mama-print.ru/catalog/soberi-slovo

MAMA-PRINT.ru
Все права защищены.
Материал НЕ предназначен для перепродажи
или иного коммерческого использования
Copyright © 2019 by Elvira Sutiagina.
Все материалы на сайте mama-print.ru
All rights reserved
info@mama-print.ru

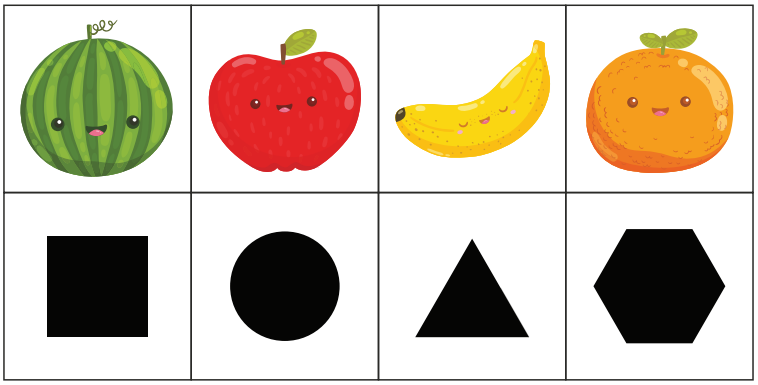

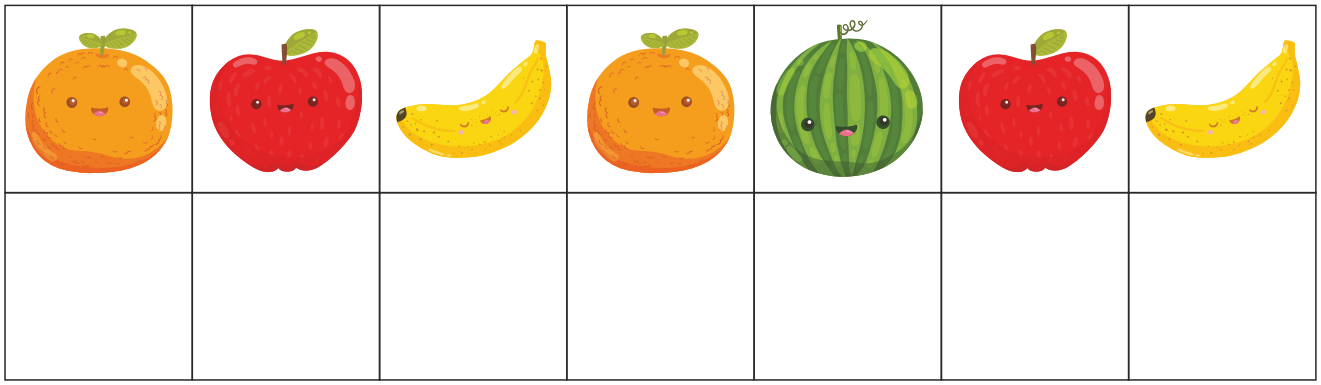

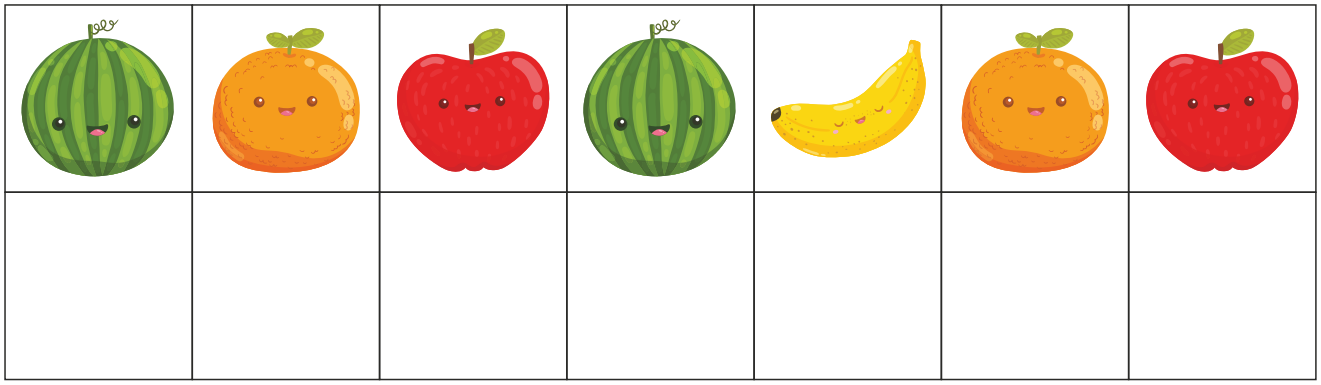

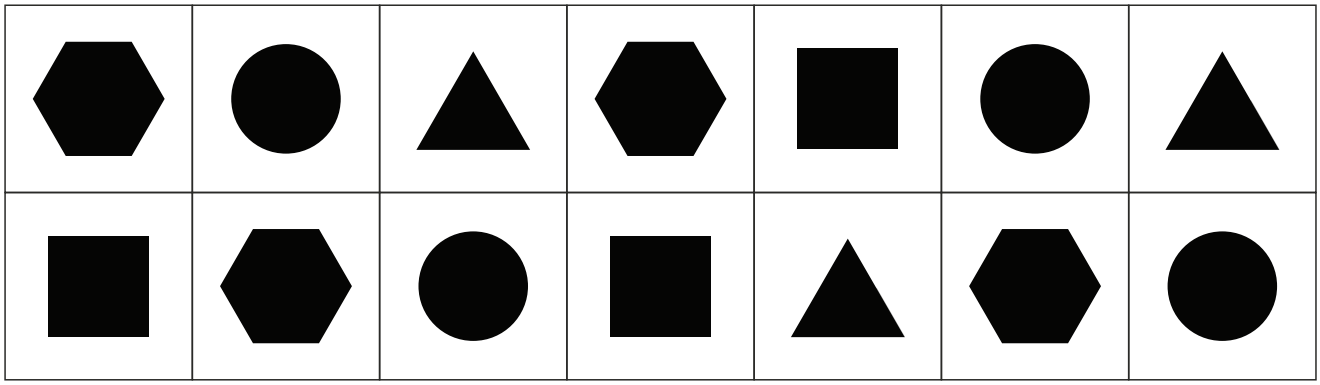

Зашифруй строчки, используя ключ:

MAMA-PRINT.ru
Все права защищены.
Материал НЕ предназначен для перепродажи
или иного коммерческого использования
Copyright © 2019 by Elvira Sutiagina.
Все материалы на сайте mama-print.ru
All rights reserved
info@mama-print.ru

От 1 до 10: Решаем простые примеры на сложение.

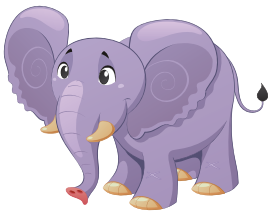

Сложи числа в каждом примере. Запиши ответ.
Затем сложи фигуры и нарисуй ответ. См. пример.

Пример 1 + 5 = 6 ● + ●●●●● = ●●●●●●	2 + 4 = ____ ●● + ●●●● = ____
2 + 1 = ____ ★★ + ★ = ____	6 + 3 = ____ ★★★★★★ + ★★★ = ____
4 + 3 = ____ ★★★★ + ★★★ = ____	4 + 1 = ____ ★★★★ + ★ = ____

Упражняемся в простом сложении
Полный комплект (перейдите по ссылке)
https://mama-print.ru/catalog/slozhenie

MAMA-PRINT.ru
Все права защищены.
Материал НЕ предназначен для перепродажи
или иного коммерческого использования
Copyright © 2019 by Elvira Sutiagina.
Все материалы на сайте mama-print.ru
All rights reserved
info@mama-print.ru

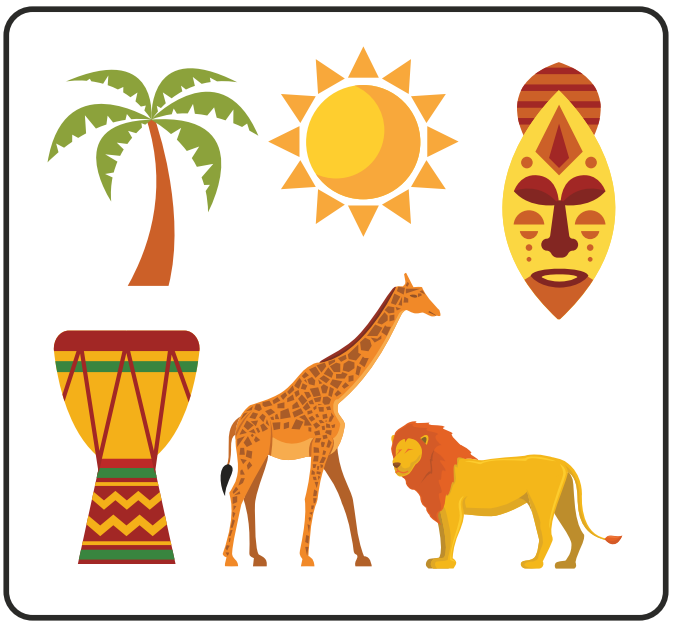

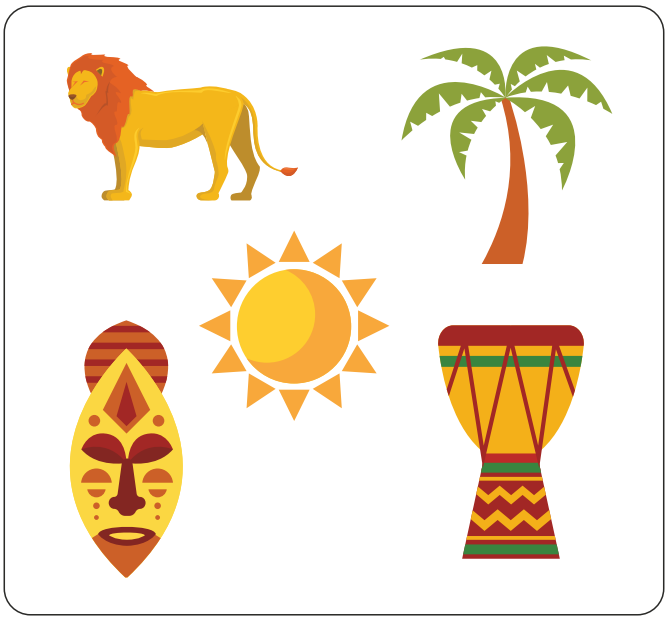

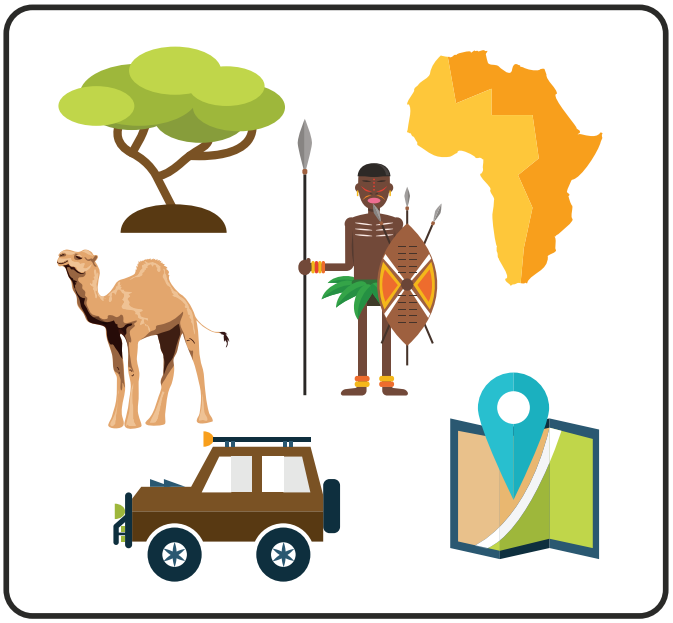

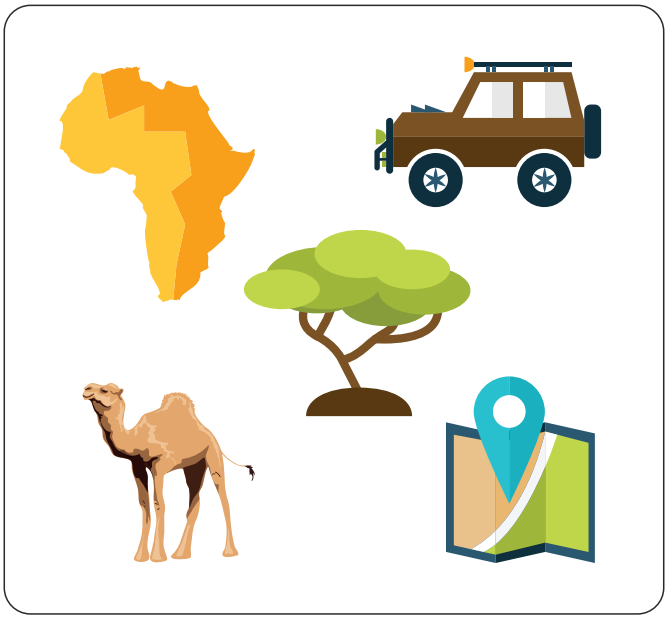

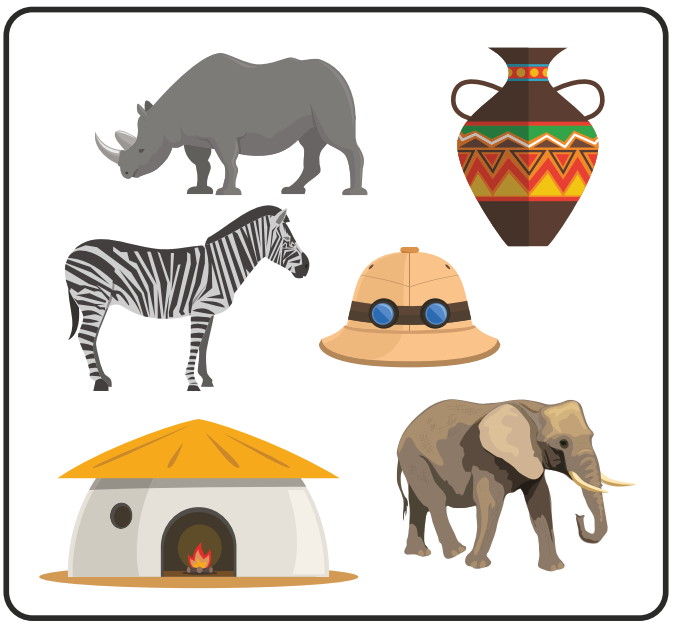

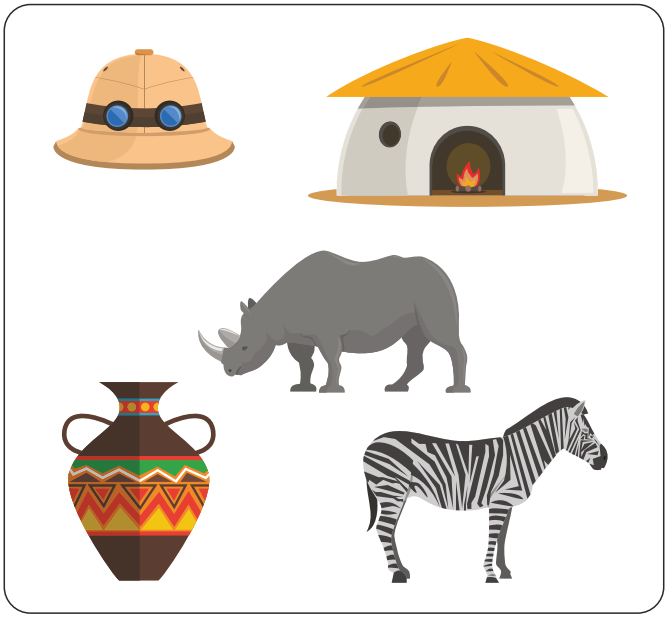

Что пропало?

Первая неделя
Четвертый день

Карточки: Что пропало?
Полный комплект (перейдите по ссылке)
https://mama-print.ru/catalog/chto-propalo

MAMA-PRINT.ru
Все права защищены.
Материал НЕ предназначен для перепродажи
или иного коммерческого использования
Copyright © 2019 by Elvira Sutiagina.
Все материалы на сайте mama-print.ru
All rights reserved
info@mama-print.ru

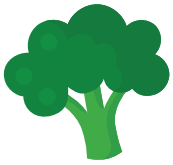

ОВОЩИ

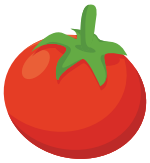

мор
огу
ре
свек
ка

рец
ла
пуста
ковь
па

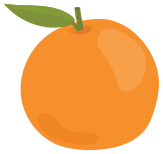

ФРУКТЫ

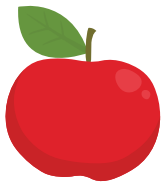

ба
апель
яб
ана
пер

локо
сик
син
нан
нас

Составляем слова
Полный комплект (перейдите по ссылке)
https://mama-print.ru/catalog/sostavlyaem-slova

MAMA-PRINT.ru
Все права защищены.
Материал НЕ предназначен для перепродажи
или иного коммерческого использования
Copyright © 2019 by Elvira Sutiagina.
Все материалы на сайте mama-print.ru
All rights reserved
info@mama-print.ru

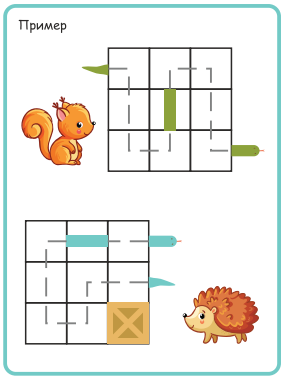

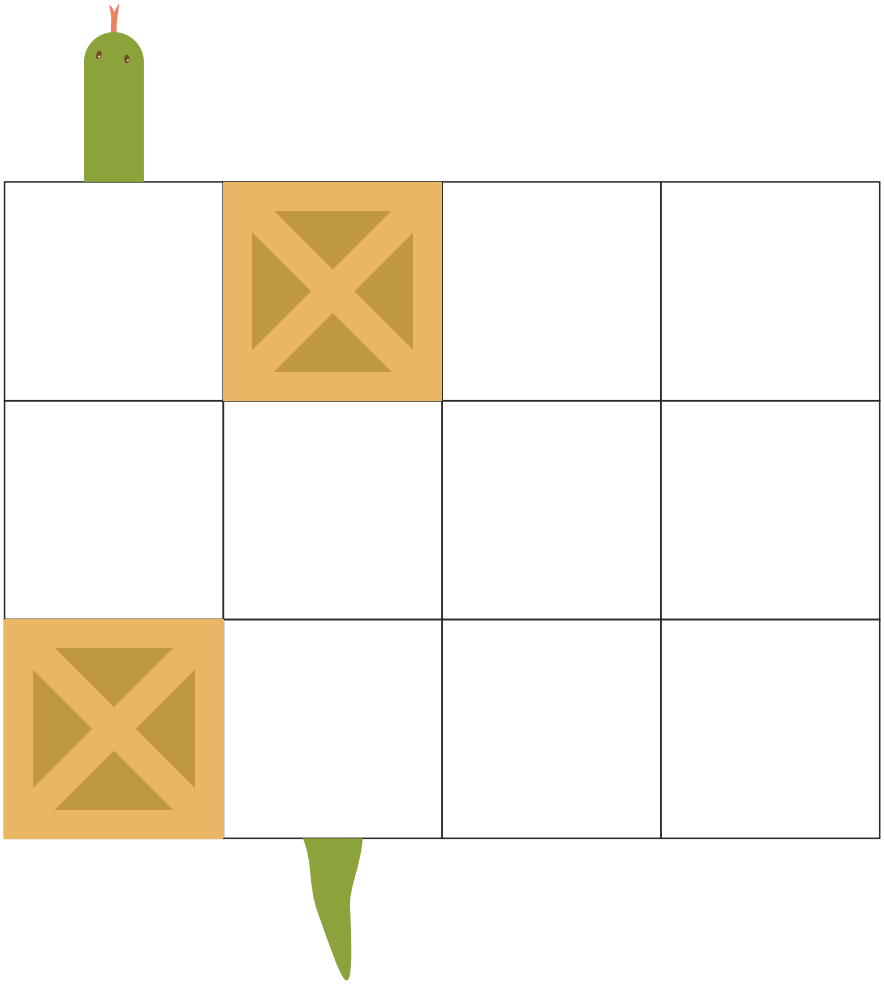

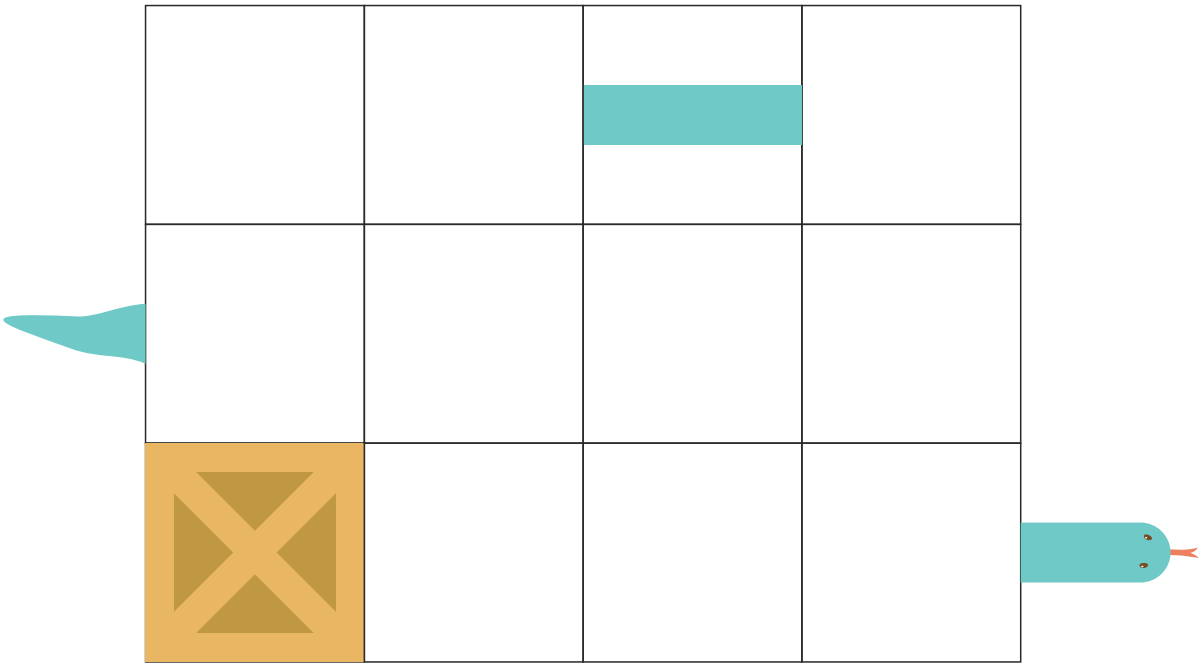

Соедини линией голову и хвост змеи, пройдя через каждую клеточку ровно один раз.

MAMA-PRINT.ru
Все права защищены.
Материал НЕ предназначен для перепродажи
или иного коммерческого использования
Copyright © 2019 by Elvira Sutiagina.
Все материалы на сайте mama-print.ru
All rights reserved
info@mama-print.ru

ЧАСТЬ-ЧАСТЬ-ЦЕЛОЕ

Впиши недостающее число

6	
4	

3	
	2

2	6

5	3

7	
4	

10	
5	

9	
	6

2	7

8	
2	

5	5

1	5

7	
2	

MAMA-PRINT.ru
Все права защищены.
Материал НЕ предназначен для перепродажи
или иного коммерческого использования
Copyright © 2019 by Elvira Sutiagina.
Все материалы на сайте mama-print.ru
All rights reserved
info@mama-print.ru

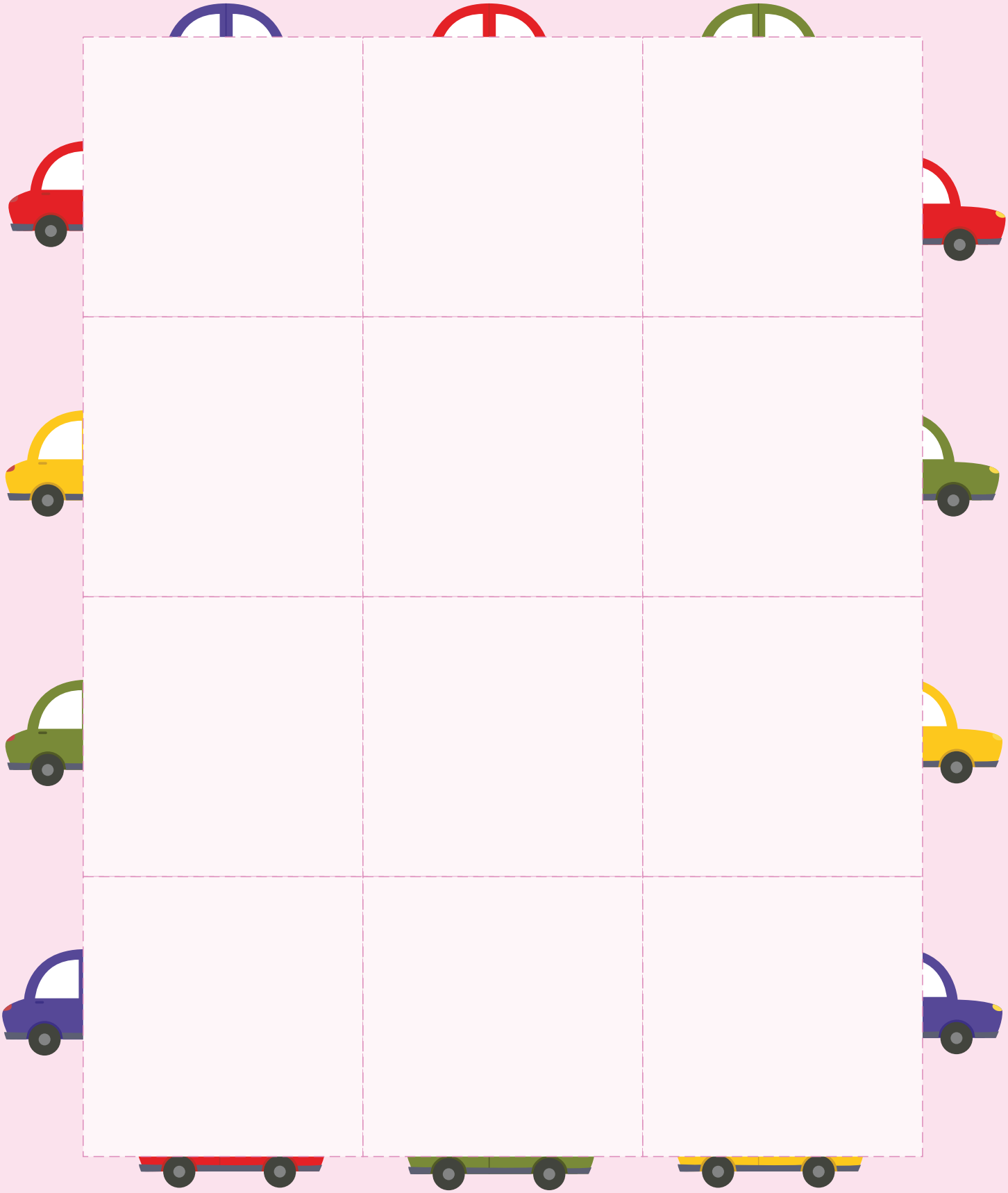

Первая неделя
Пятый день

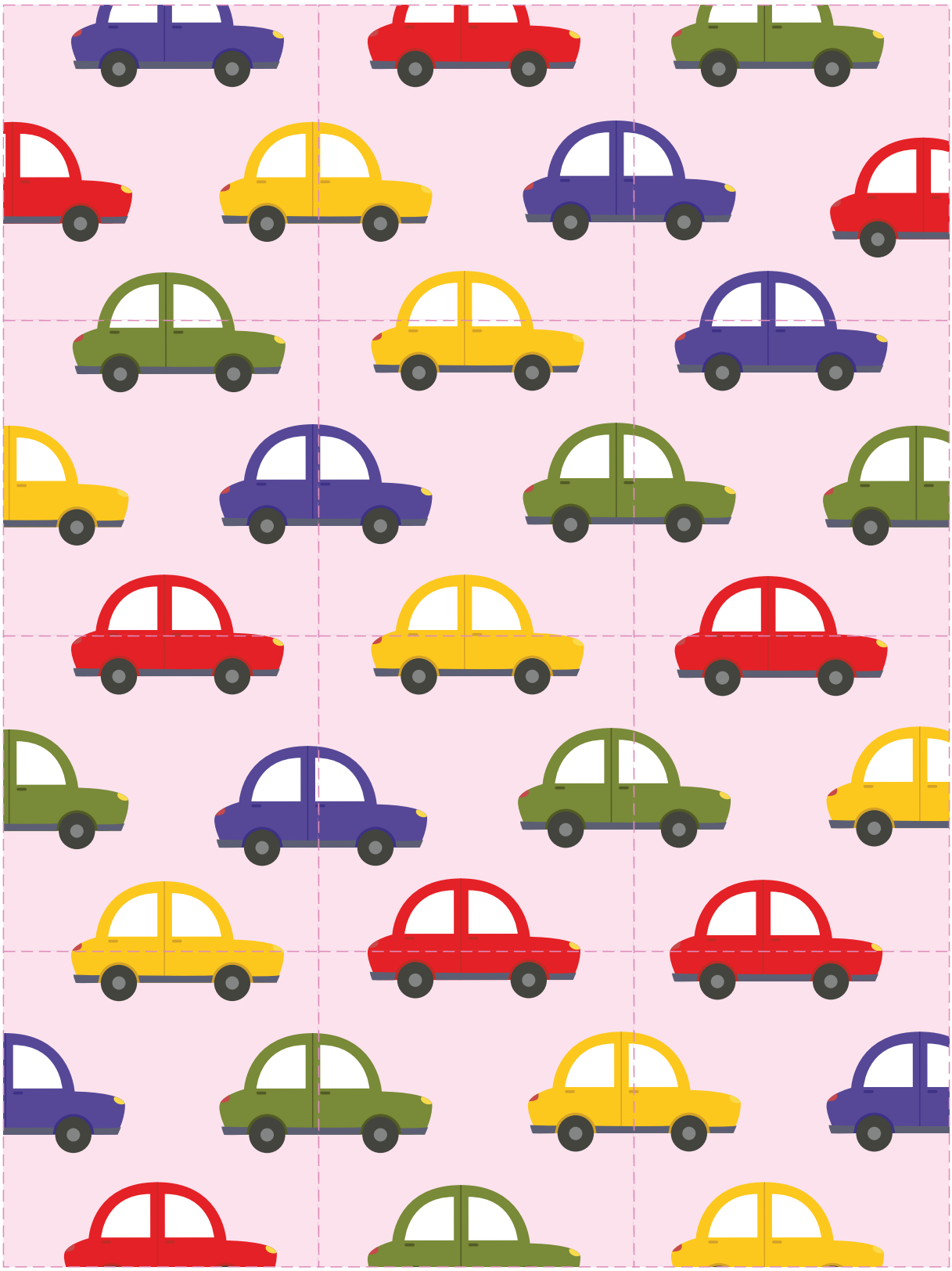

Логическая головоломка
Полный комплект (перейдите по ссылке)
https://mama-print.ru/catalog/golovolomka

MAMA-PRINT.ru
Все права защищены.
Материал НЕ предназначен для перепродажи
или иного коммерческого использования
Copyright © 2019 by Elvira Sutiagina.
Все материалы на сайте mama-print.ru
All rights reserved
info@mama-print.ru

Разрежьте эту страницу на квадраты.
Соберите головоломку, приклеив квадраты на предыдущую страницу.

Соедини линиями противоположные по значению слова. Придумай словосочетания с каждым из слов.

ВЫСОКИЙ	УЗКИЙ
ДЛИННЫЙ	ХУДОЙ
ШИРОКИЙ	КРИВОЙ
ТОЛСТЫЙ	СУХОЙ
ПРЯМОЙ	НИЗКИЙ
МОКРЫЙ	КОРОТКИЙ

Copyright © 2019 by Elvira Sutiagina. All rights reserved
Все материалы на сайте mama-print.ru info@mama-print.ru
Все права защищены.
Материал НЕ предназначен для перепродажи
или иного коммерческого использования
MAMA-PRINT.ru